Wir rechnen mit dem Euro

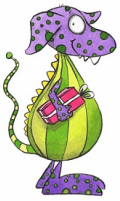

Übersicht über alle Münzen Cent und Euro

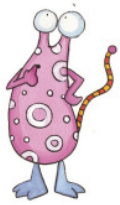

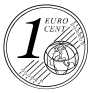		1 ct	0,01 €
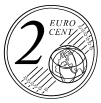		2 ct	0,02 €
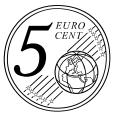		5 ct	0,05 €
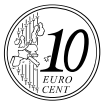		10 ct	0,10 €
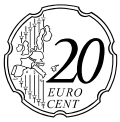		20 ct	0,20 €
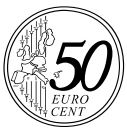		50 ct	0,50 €
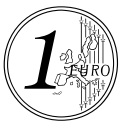		1 €	1,00 €
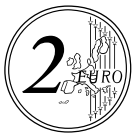		2 €	2,00 €

Verwendete Schriftarten aus dem Eugen Traeger Verlag:
ET DN V0; ET SN P0; ET_MPICO

© http://www.bornoli.de

Wir rechnen mit dem Euro

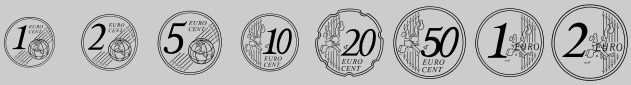

Schreibe immer als Centbetrag und als Eurobetrag! (Bis auf zwei Aufgaben!)

Beispiel:

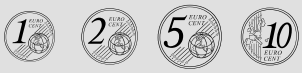

18 ct
0,18 €

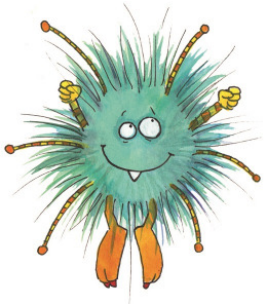

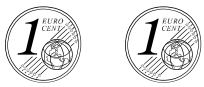

_____ ct

_____ €

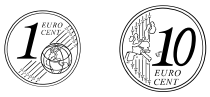

_____ ct

_____ €

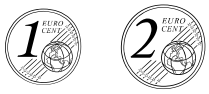

_____ ct

_____ €

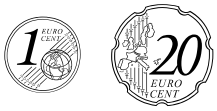

_____ ct

_____ €

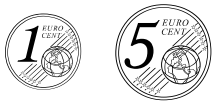

_____ ct

_____ €

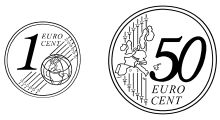

_____ ct

_____ €

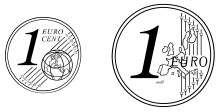

_____ €

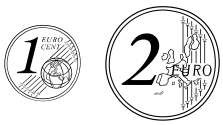

_____ €

Verwendete Schriftarten aus dem Eugen Traeger Verlag:
ET DN V0; ET SN P0; ET_MPICO

© http://www.bornoli.de

Wir rechnen mit dem Euro

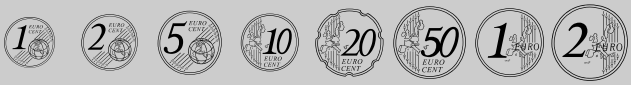

Schreibe immer als Centbetrag und als Eurobetrag! (Bis auf zwei Aufgaben!)

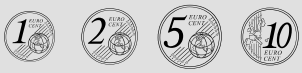

Beispiel:

18 ct
0,18 €

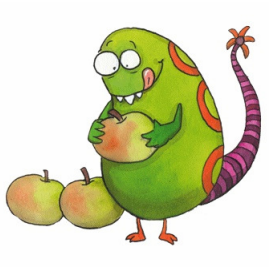

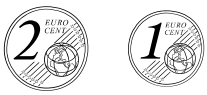

_____ ct

_____ €

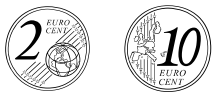

_____ ct

_____ €

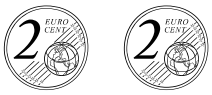

_____ ct

_____ €

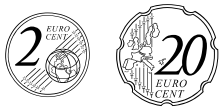

_____ ct

_____ €

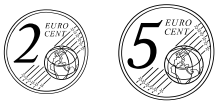

_____ ct

_____ €

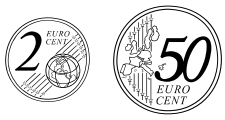

_____ ct

_____ €

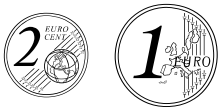

_____ €

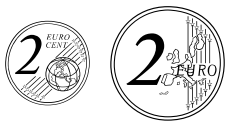

_____ €

Verwendete Schriftarten aus dem Eugen Traeger Verlag:
ET DN V0; ET SN P0; ET_MPICO

© http://www.bornoli.de

Wir rechnen mit dem Euro

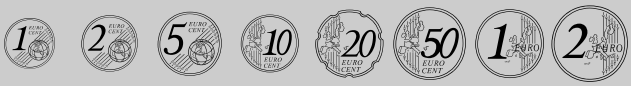

Schreibe immer als Centbetrag und als Eurobetrag! (Bis auf zwei Aufgaben!)

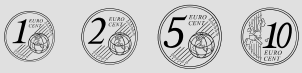

Beispiel:

18 ct
0,18 €

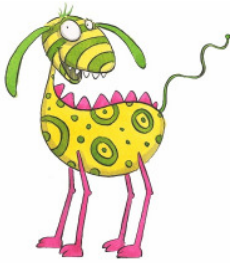

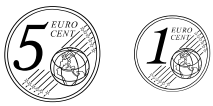

_____ ct

_____ €

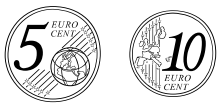

_____ ct

_____ €

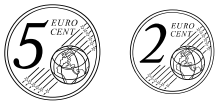

_____ ct

_____ €

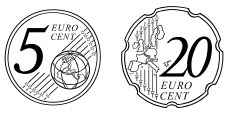

_____ ct

_____ €

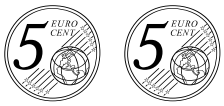

_____ ct

_____ €

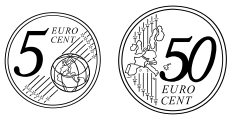

_____ ct

_____ €

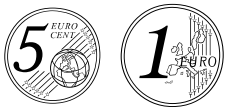

_____ €

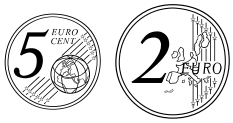

_____ €

Verwendete Schriftarten aus dem Eugen Traeger Verlag:
ET DN V0; ET SN P0; ET_MPICO

© http://www.bornoli.de

Wir rechnen mit dem Euro

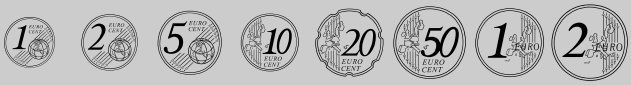

Schreibe immer als Centbetrag und als Eurobetrag! (Bis auf zwei Aufgaben!)

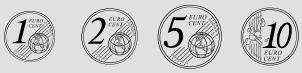

Beispiel:

18 ct
0,18 €

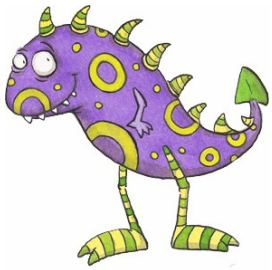

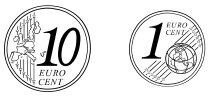

_____ ct

_____ €

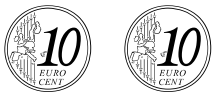

_____ ct

_____ €

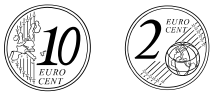

_____ ct

_____ €

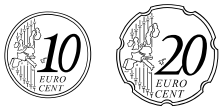

_____ ct

_____ €

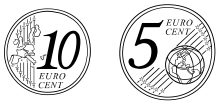

_____ ct

_____ €

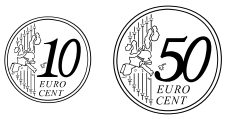

_____ ct

_____ €

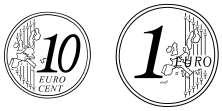

_____ €

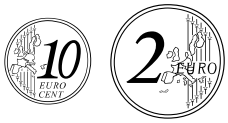

_____ €

Verwendete Schriftarten aus dem Eugen Traeger Verlag:
ET DN V0; ET SN P0; ET_MPICO

© http://www.bornoli.de

Wir rechnen mit dem Euro

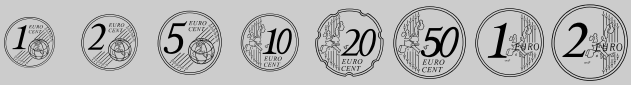

Schreibe immer als Centbetrag und als Eurobetrag! (Bis auf zwei Aufgaben!)

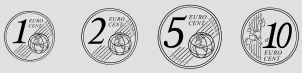

Beispiel:

18 ct
0,18 €

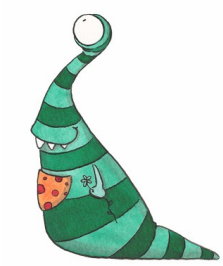

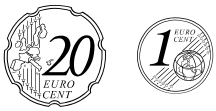

_____ ct

_____ €

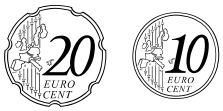

_____ ct

_____ €

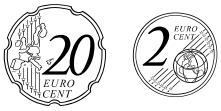

_____ ct

_____ €

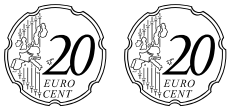

_____ ct

_____ €

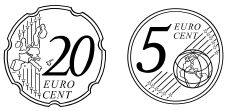

_____ ct

_____ €

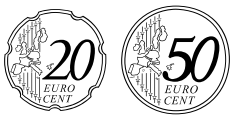

_____ ct

_____ €

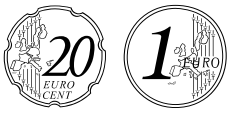

_____ €

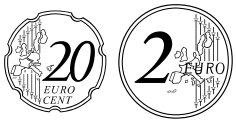

_____ €

Verwendete Schriftarten aus dem Eugen Traeger Verlag:
ET DN V0; ET SN P0; ET_MPICO

© http://www.bornoli.de

Wir rechnen mit dem Euro

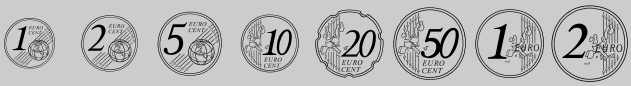

Schreibe immer als Centbetrag und als Eurobetrag! (Bis auf drei Aufgaben!)
(Achtung: bei einer Aufgabe passiert etwas Neues!)

Beispiel:

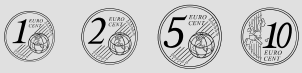

18 ct
0,18 €

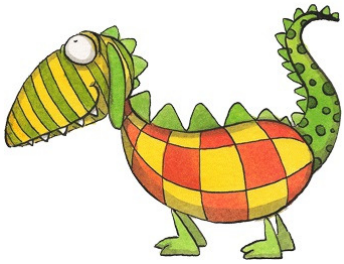

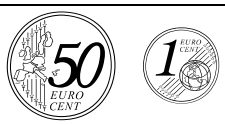

_____ ct

_____ €

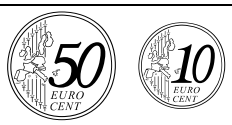

_____ ct

_____ €

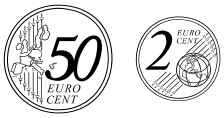

_____ ct

_____ €

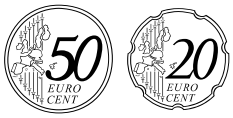

_____ ct

_____ €

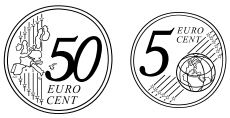

_____ ct

_____ €

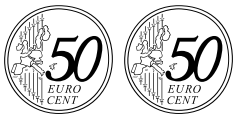

_____ €

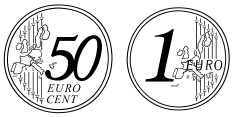

_____ €

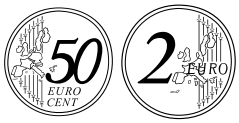

_____ €

Verwendete Schriftarten aus dem Eugen Traeger Verlag:
ET DN V0; ET SN P0; ET_MPICO

© http://www.bornoli.de

Wir rechnen mit dem Euro

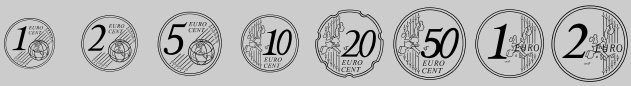

Schreibe immer als Eurobetrag!

Beispiel:

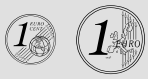

1,01 €

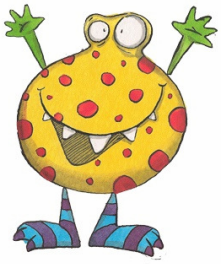

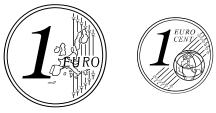

_____ €

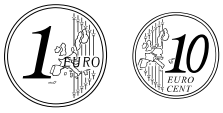

_____ €

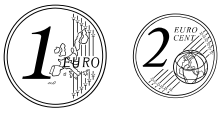

_____ €

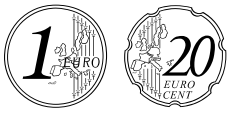

_____ €

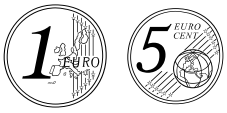

_____ €

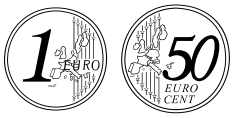

_____ €

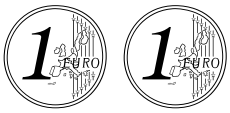

_____ €

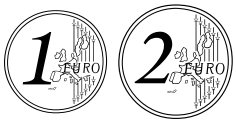

_____ €

Verwendete Schriftarten aus dem Eugen Traeger Verlag:
ET DN V0; ET SN P0; ET_MPICO

© http://www.bornoli.de

Wir rechnen mit dem Euro

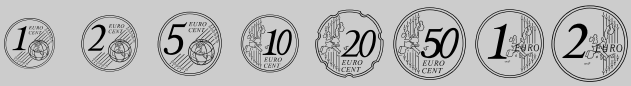

Schreibe immer als Eurobetrag!

Beispiel:

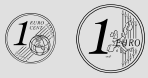

1,01 €

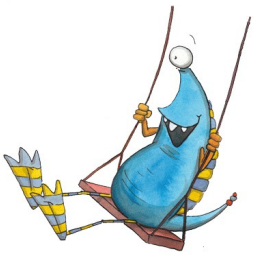

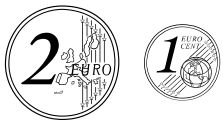

_____ €

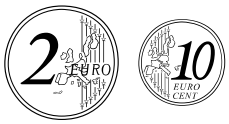

_____ €

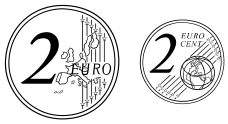

_____ €

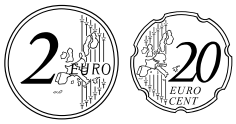

_____ €

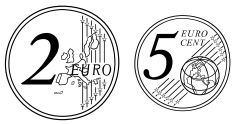

_____ €

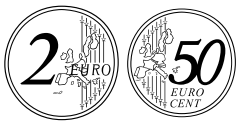

_____ €

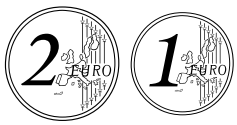

_____ €

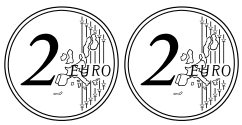

_____ €

Verwendete Schriftarten aus dem Eugen Traeger Verlag:
ET DN V0; ET SN P0; ET_MPICO

© http://www.bornoli.de